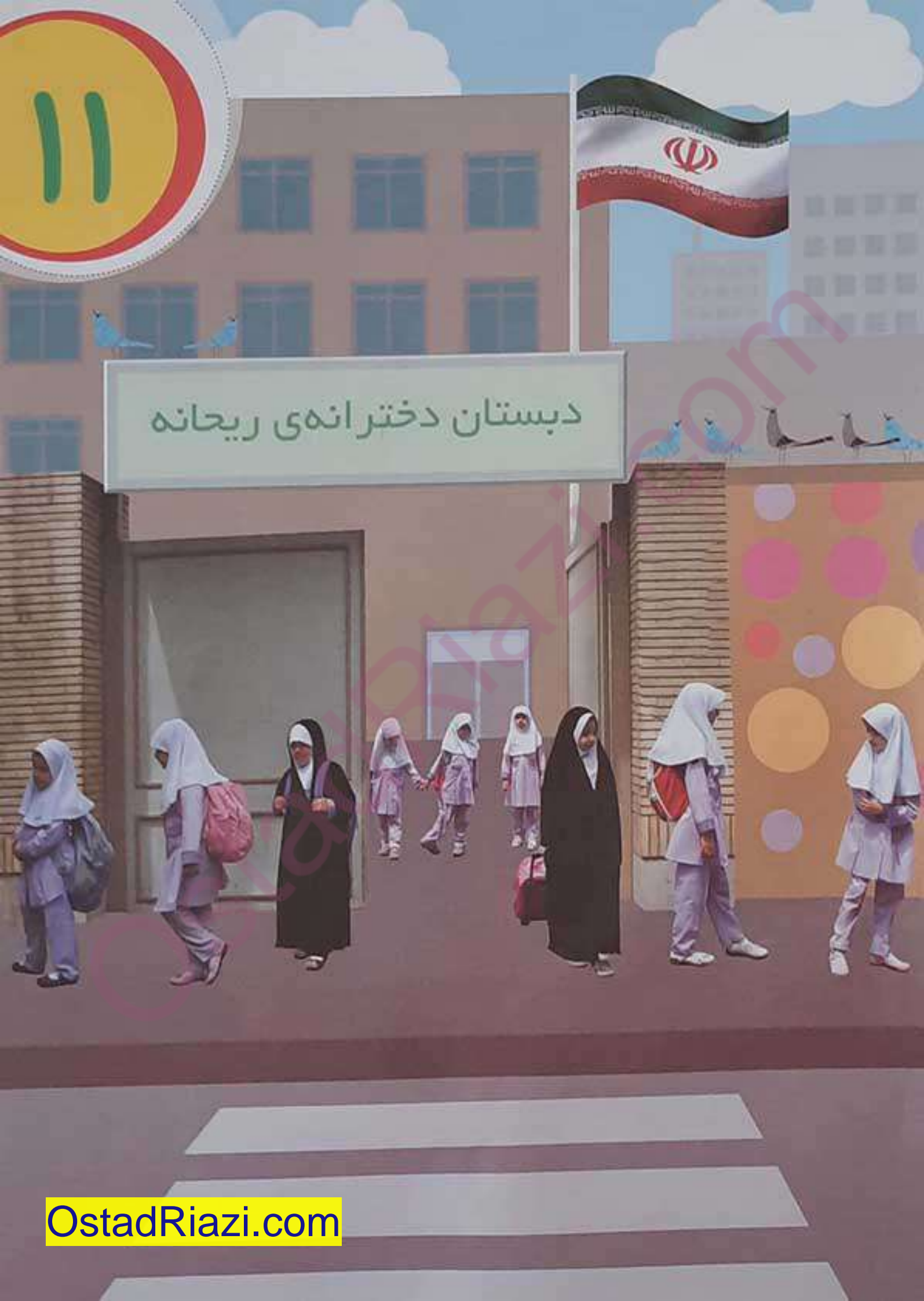

OstadRiazi.com

بشمار و بنویس

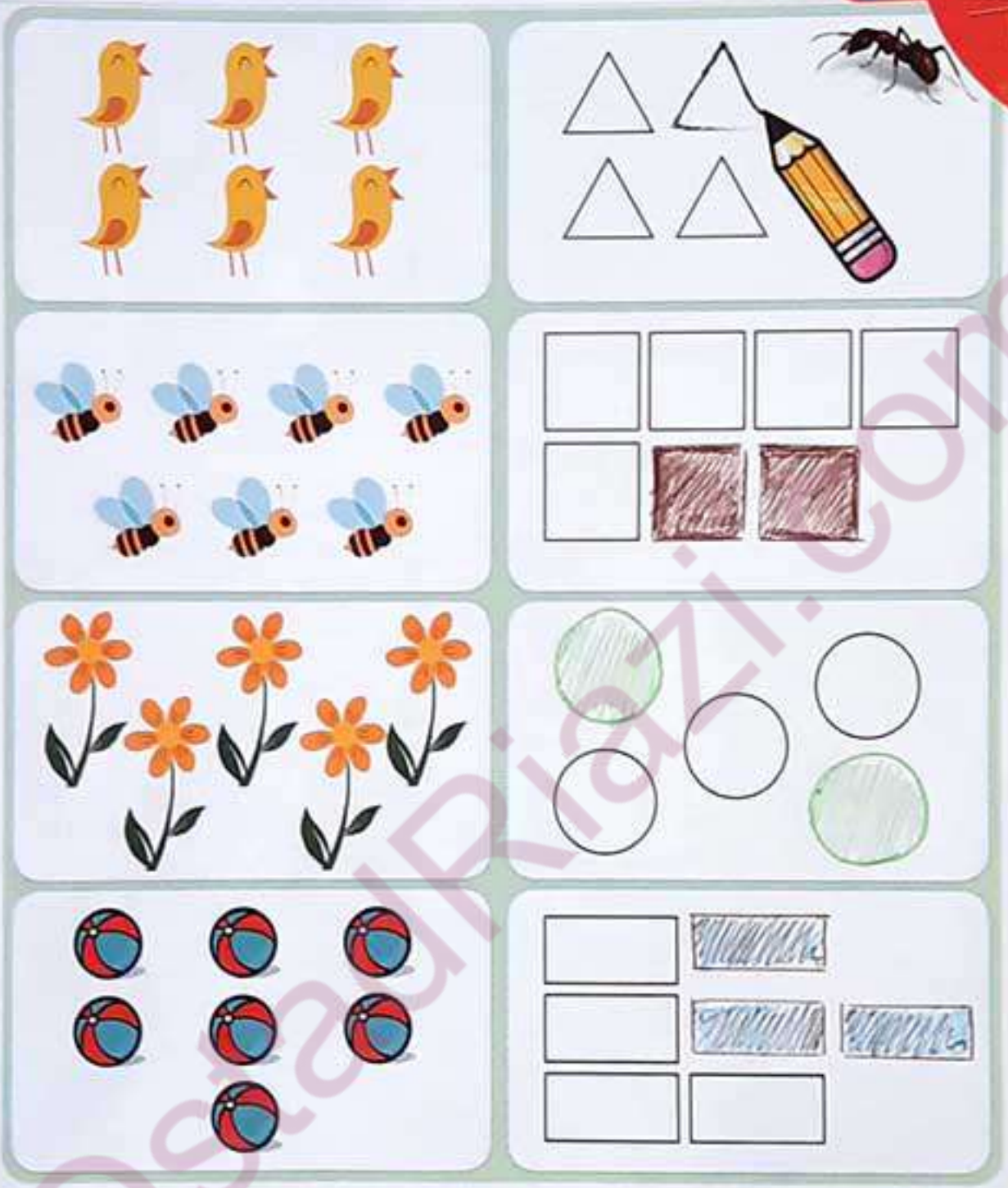

در هر قسمت در سمت راست، آن‌قدر شکل بکش که تعداد آن با دسته‌ی سمت چپ برابر شود.

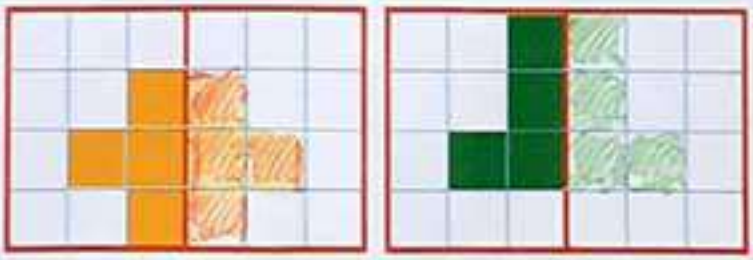

شکل را طوری کامل کن که دو نیمه‌ی آن مثل هم باشد.

توجه دانش‌آموزان را در رسم شکل متقارن به این نکته جلب کنید که تعداد مربع‌های رنگ

هنگام صرف غذا نمونه‌های فراوانی از برابر بودن چند دسته مثل قاشق و چنگال، بشقاب

OstadRiazi.com

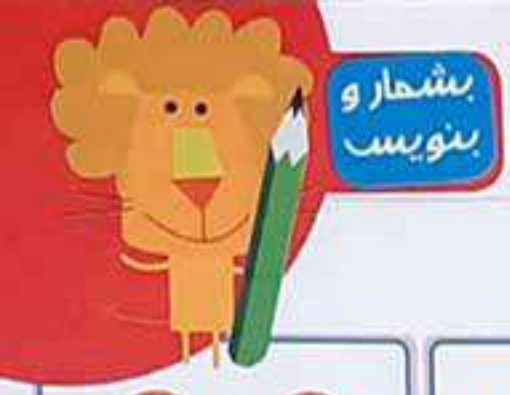

بشمار و بنویس

مانند نمونه، عدد هر دسته را بنویس. اگر تعداد شکل‌های هر دسته برابر است، علامت مساوی (=) بگذار.

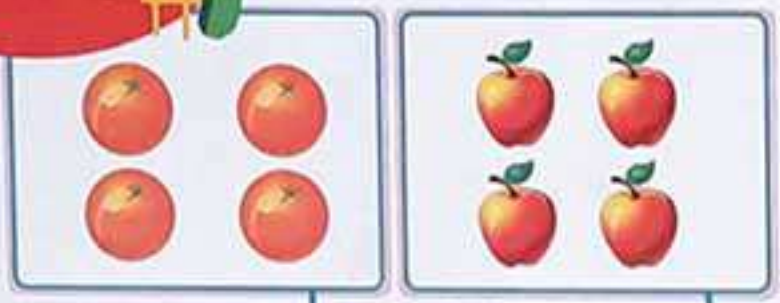

۴ = ۴

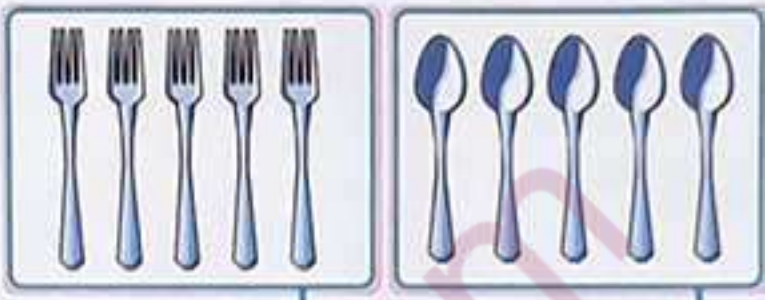

۵ = ۵

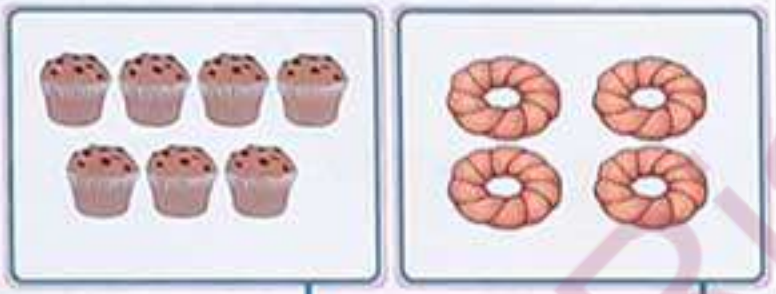

۷ ۴

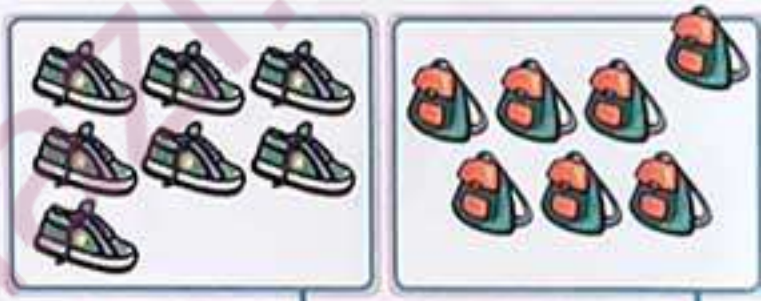

۷ = ۷

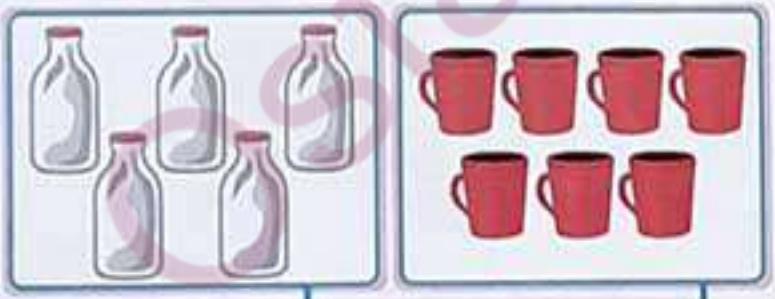

۵ ۷

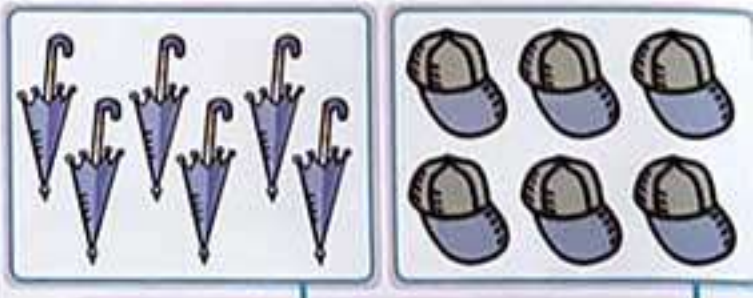

۶ = ۶

OstadRiazi.com

هدف این فعالیت آموزش تعداد تساوی است. مفهوم آن پیش از این کار شده است.

در مقابل مفهوم مساوی بودن، می‌توانید مفهوم نامساوی یا مساوی نبودن را نیز به کار ببرید. اما از به کار بردن علامت نامساوی (≠) پرهیز کنید.

OstadRiazi.com

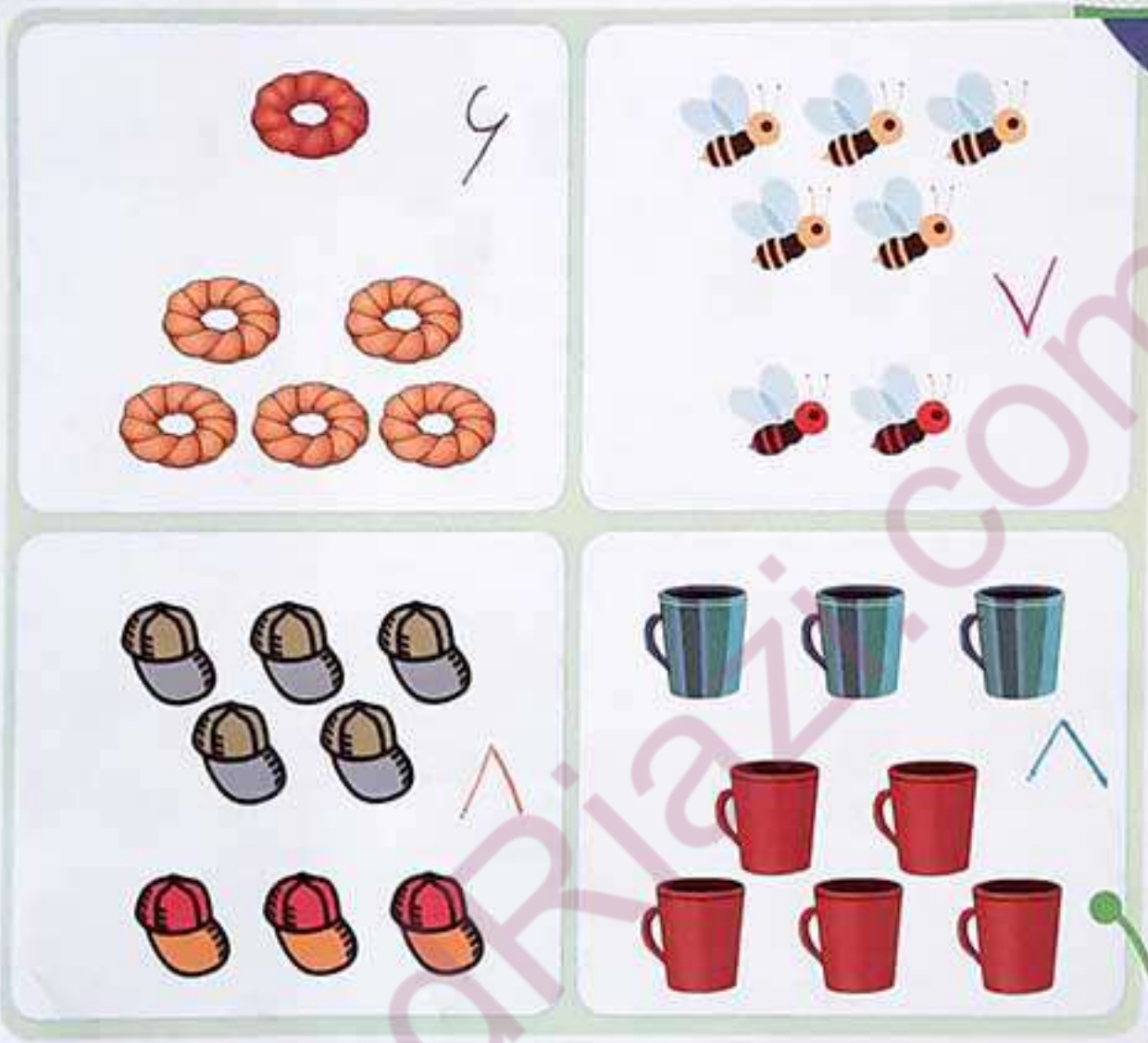

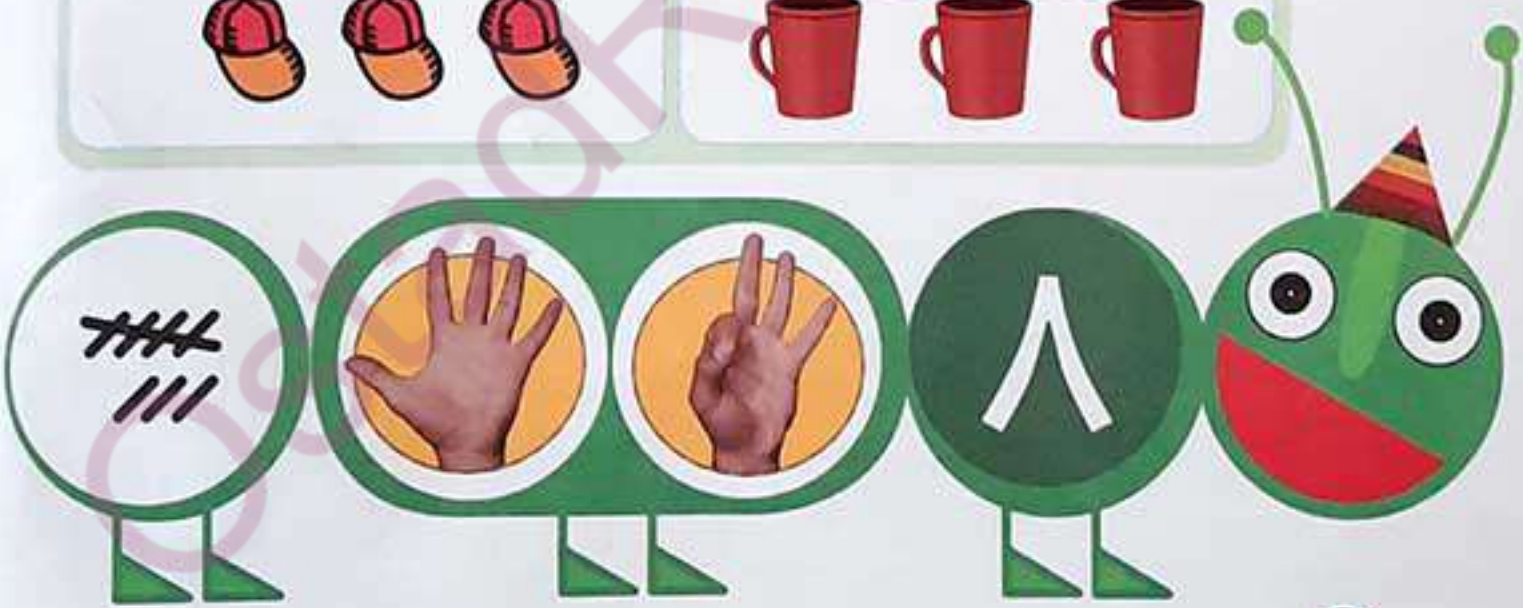

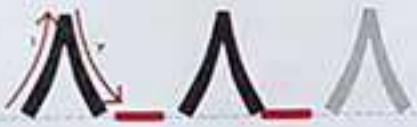

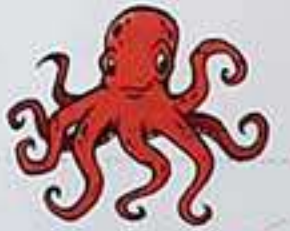

شکل‌های هر قسمت را بشمار و بگو.

دانش‌آموزان باید ابزارها و نمادهای مختلف مثل چینه و چوب خط را برای نمایش عدد ...

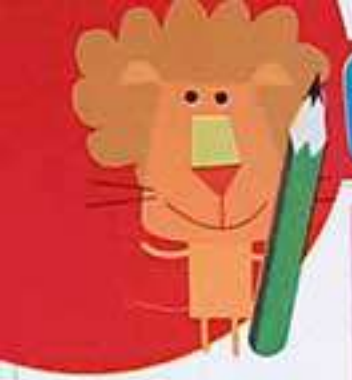

به نقطه‌ی شروع و جهت حرکت قلم و چگونگی نوشتن نماد عدد ۸ توسط فرزندتان توجه کنید و در صدد رفع اشکال احتمالی آن باشید.

OstadRiazi.com

بشمار و بنویس

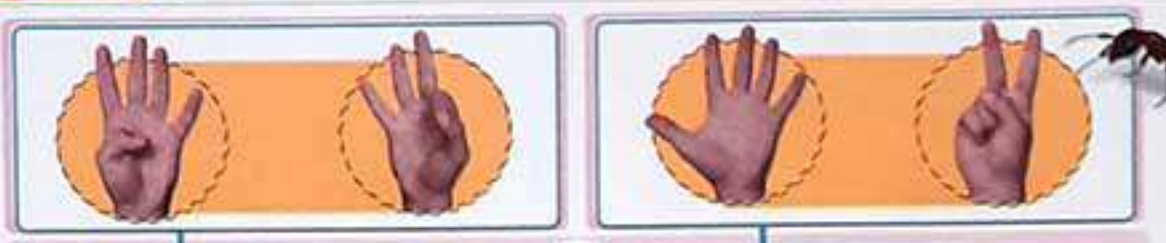

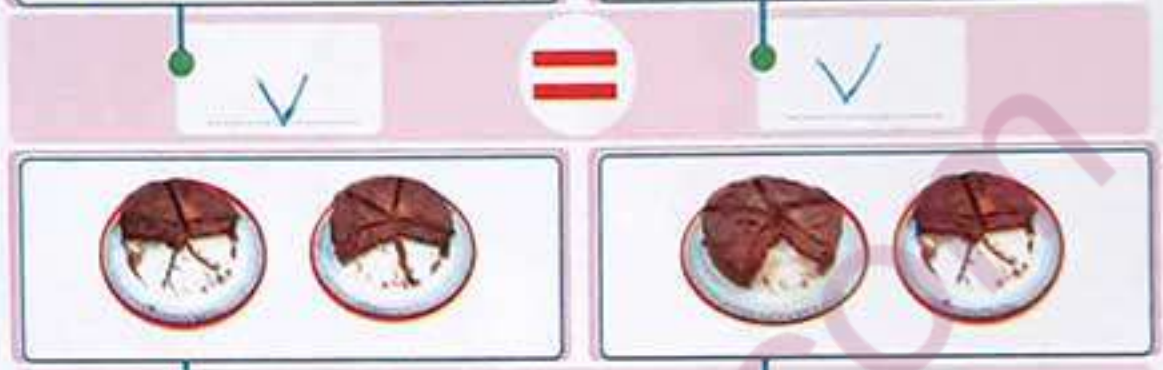

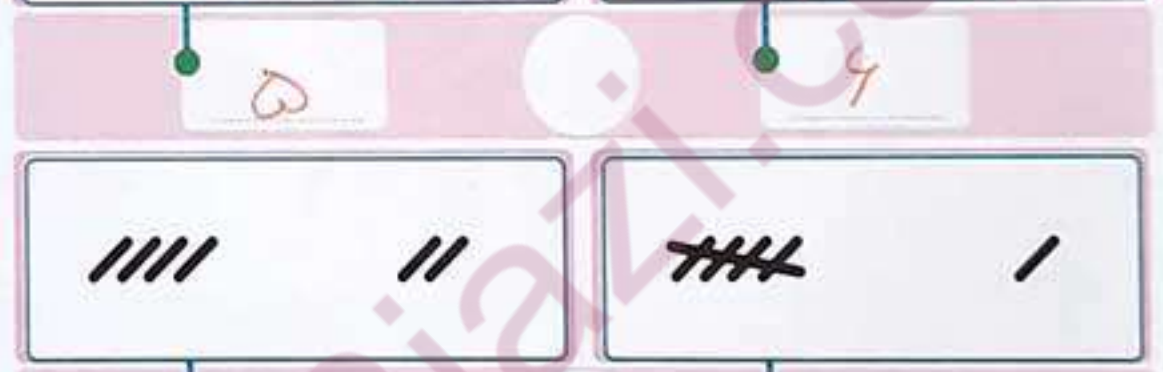

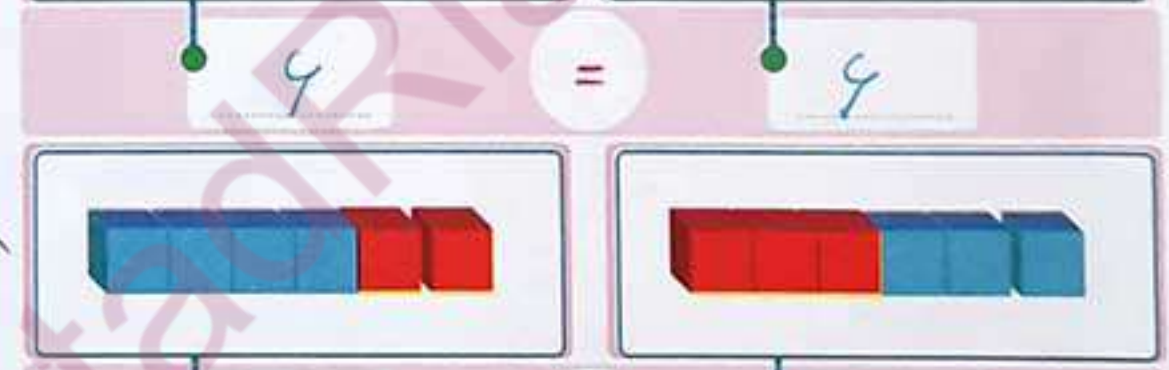

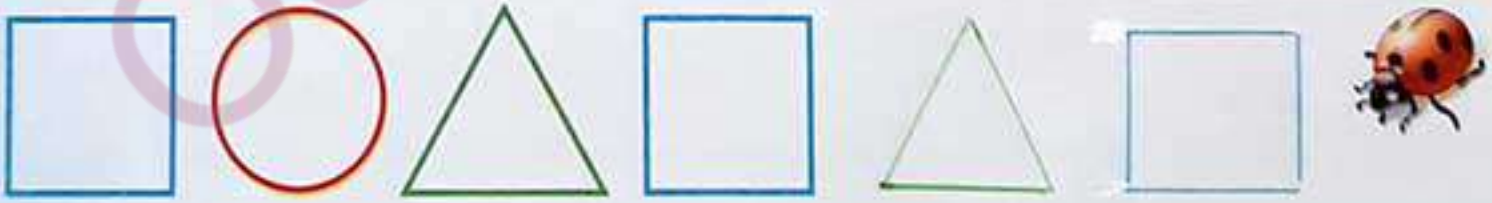

عدد هر قسمت را بنویس. اگر تعداد دو طرف برابر است، علامت مساوی (=) بگذار.

با استفاده از شابلون الگوی رسم شده را ادامه بده.

OstadRiazi.com

هدف این صفحه، تمرین نماد مساوی (=) به کمک ابزارها و نمادهایی است که دانش‌آموز

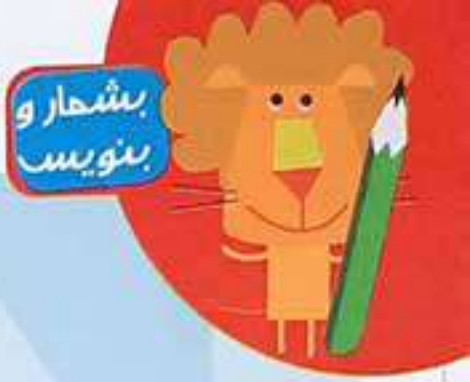

از فرزندتان بخواهید از شابلون بیشتر استفاده کند و با آن الگوهای دیگری بسازد.

بشمار و بنویس

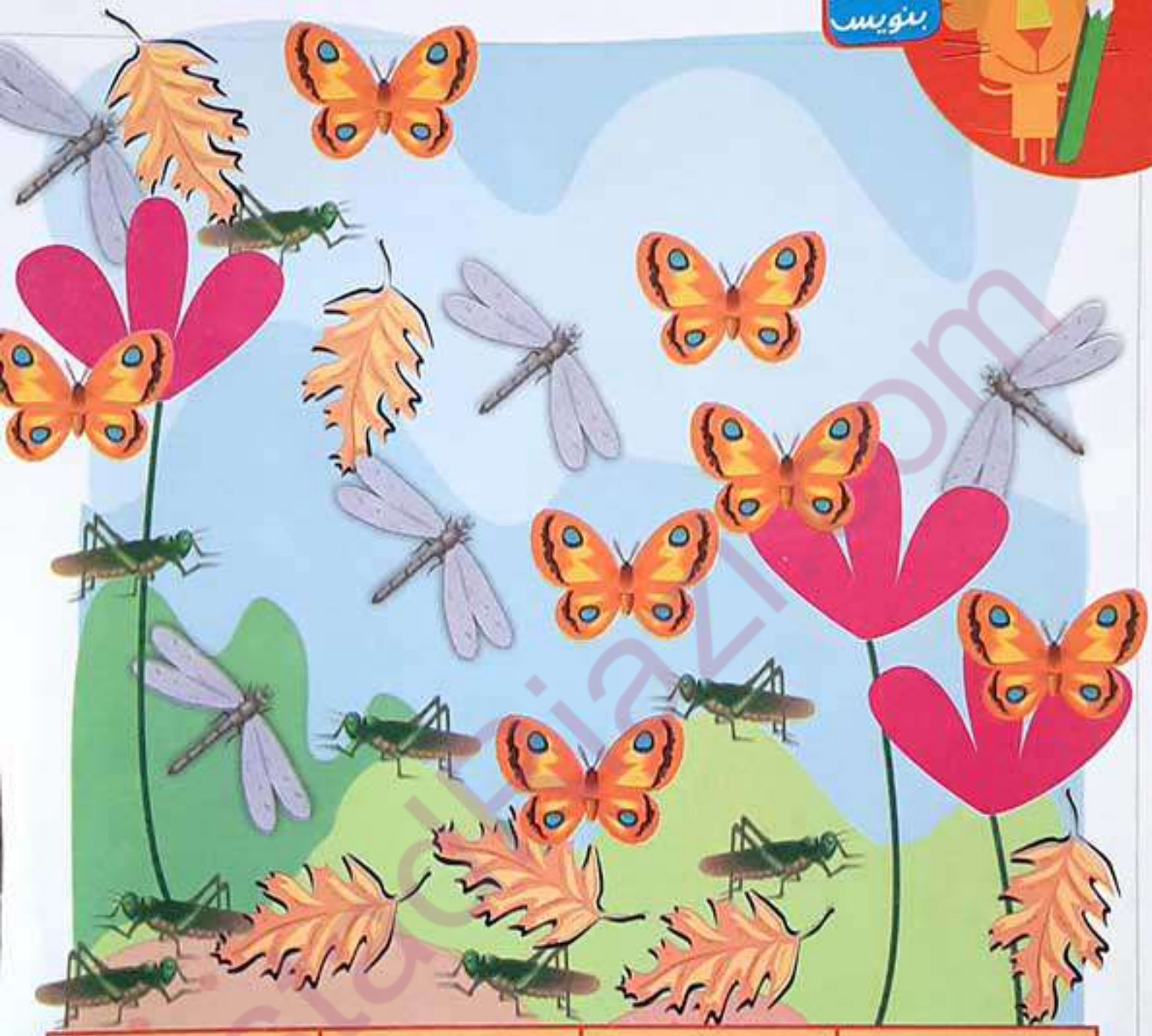

از هر شکل چند تا هست؟ با چوب خط بشمار و عدد مناسب بنویس.

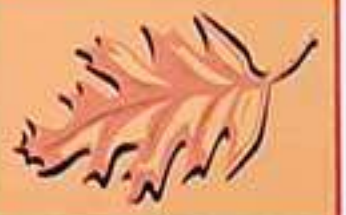	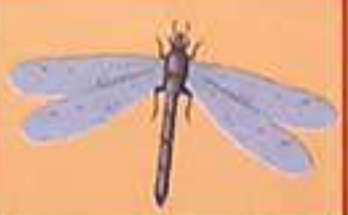	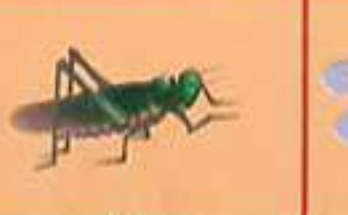	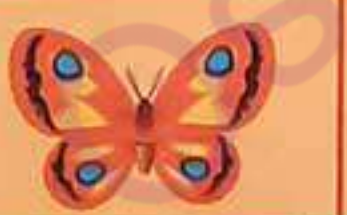
۶	۵	۸	۷
۱		۱۱۱	۱۱

سعی کنید

سعی کنید

سعی کنید

سعی کنید

بهتر است این فعالیت به‌صورت گروهی (۲ نفره) انجام شود. یک دانش‌آموز، شکل‌های

دانش‌آموزان همزمان با شمردن، می‌توانند روی شکل شمرده شده علامت بزنند.

همین فعالیت را می‌توانید با فرزندتان به‌صورت دو نفره انجام دهید. شما یکی یکی بگویید و او چوب خط بگذارد.

OstadRiazi.com

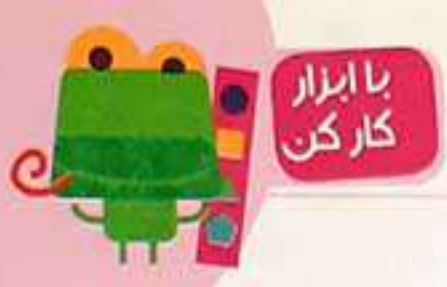

شکل بالا را با خط کش در قسمت پایین بکش.

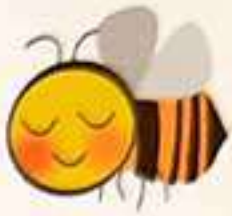

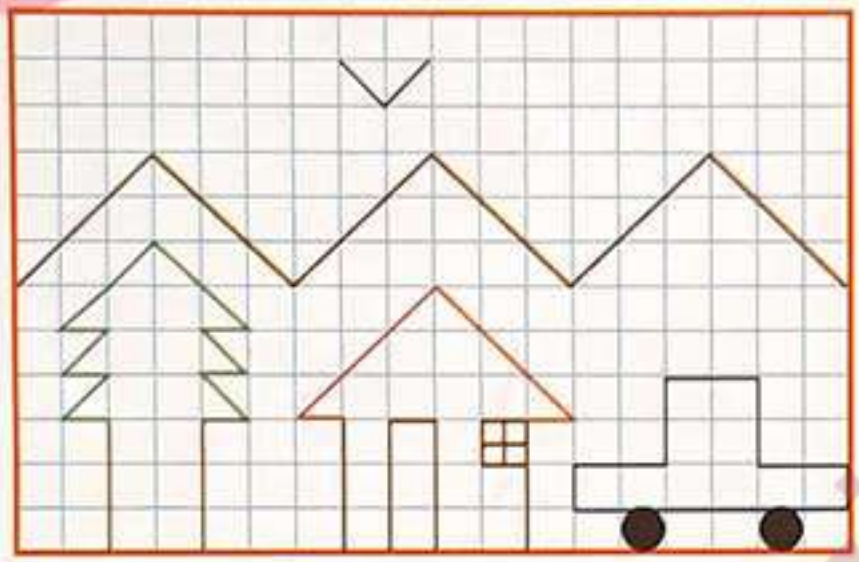

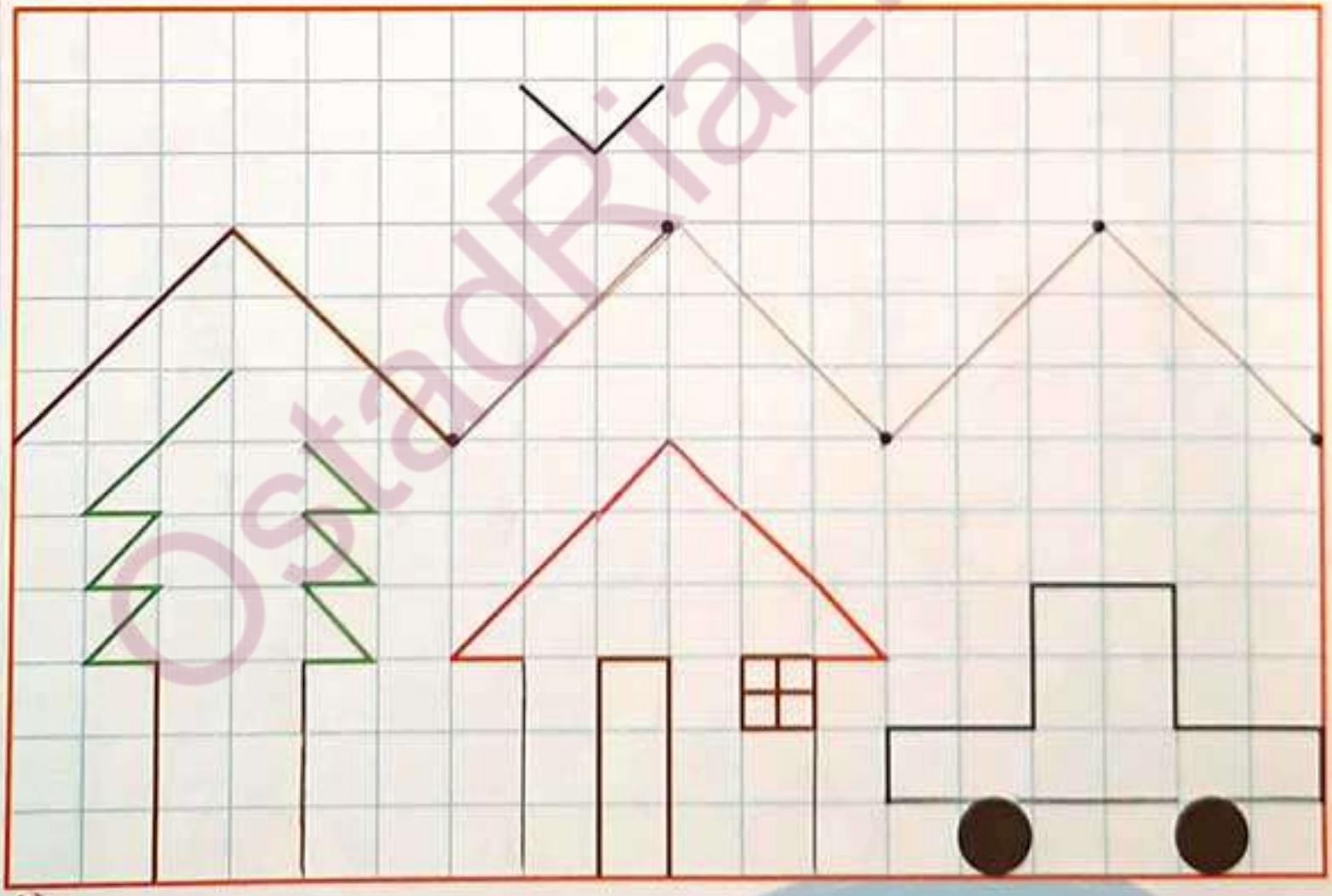

هدف اصلی این فعالیت، کار با خط کش است، امّا توجه دانش‌آموزان را به تعداد و محلّ

فرزند شما می‌تواند نقاشی کردن با خط کش و شابلون را در منزل تمرین کند تا در استفاده از آنها ماهر شود.

OstadRiazi.com